sunny

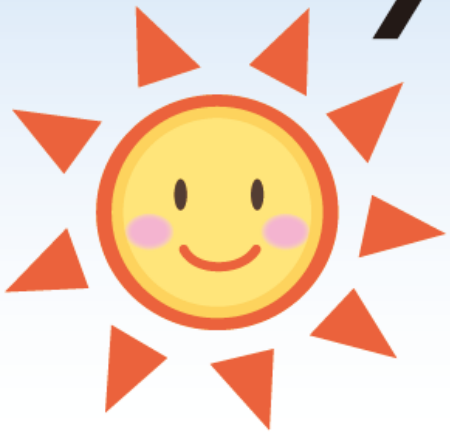

cloudy

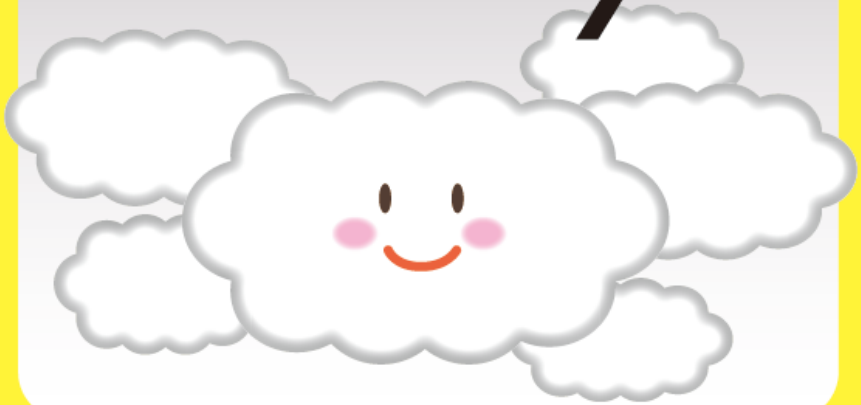

rainy

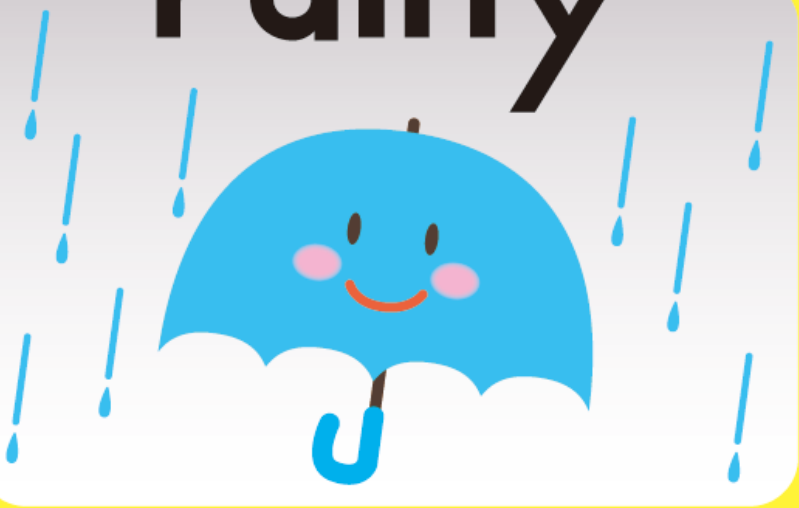

snowy

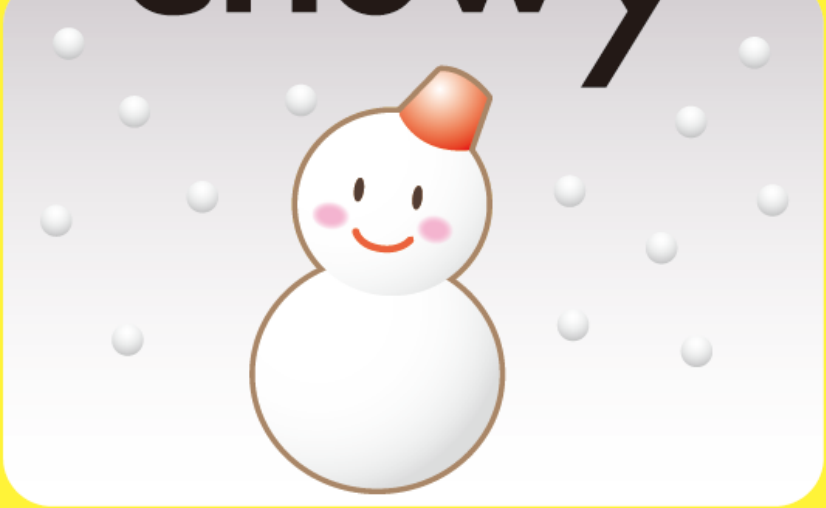

Today’s Lesson : Lesson2

いくつあるか数えてみよう！

1. 1～20まで英語で言ってみよう。
2. 数を聞いてグループを作ろう！
3. 正方形はいくつある？
4. 数字クイズをしよう！

1	2	3	4	5
6	7	8	9	10
11	12	13	14	15
16	17	18	19	20

Lesson2【Shape Card】(1)

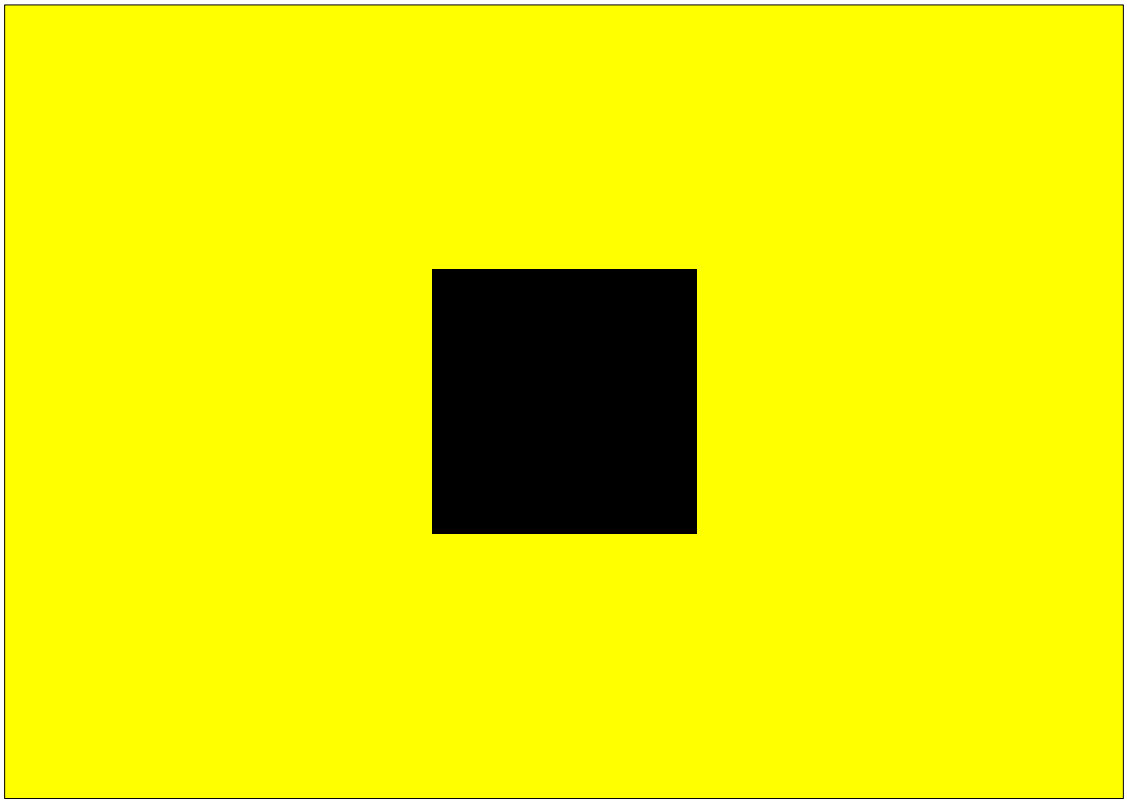

Lesson2【Shape Card】(2)

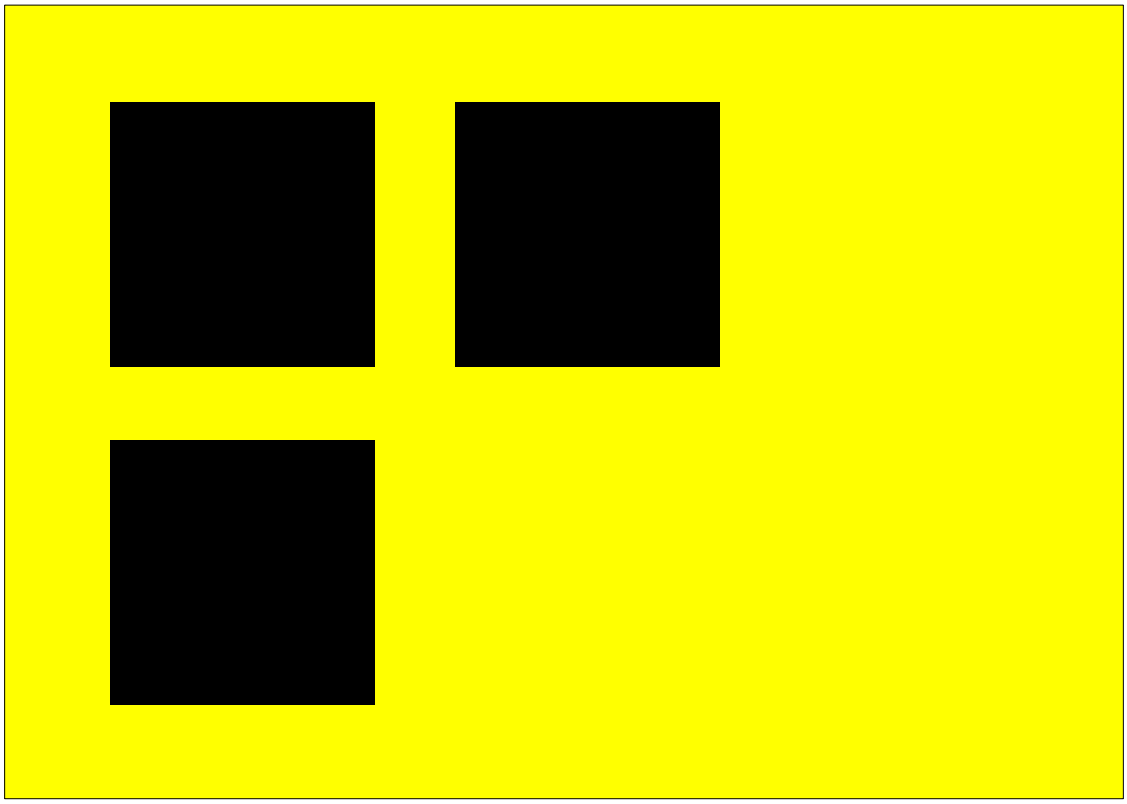

Lesson2【Shape Card】(3)

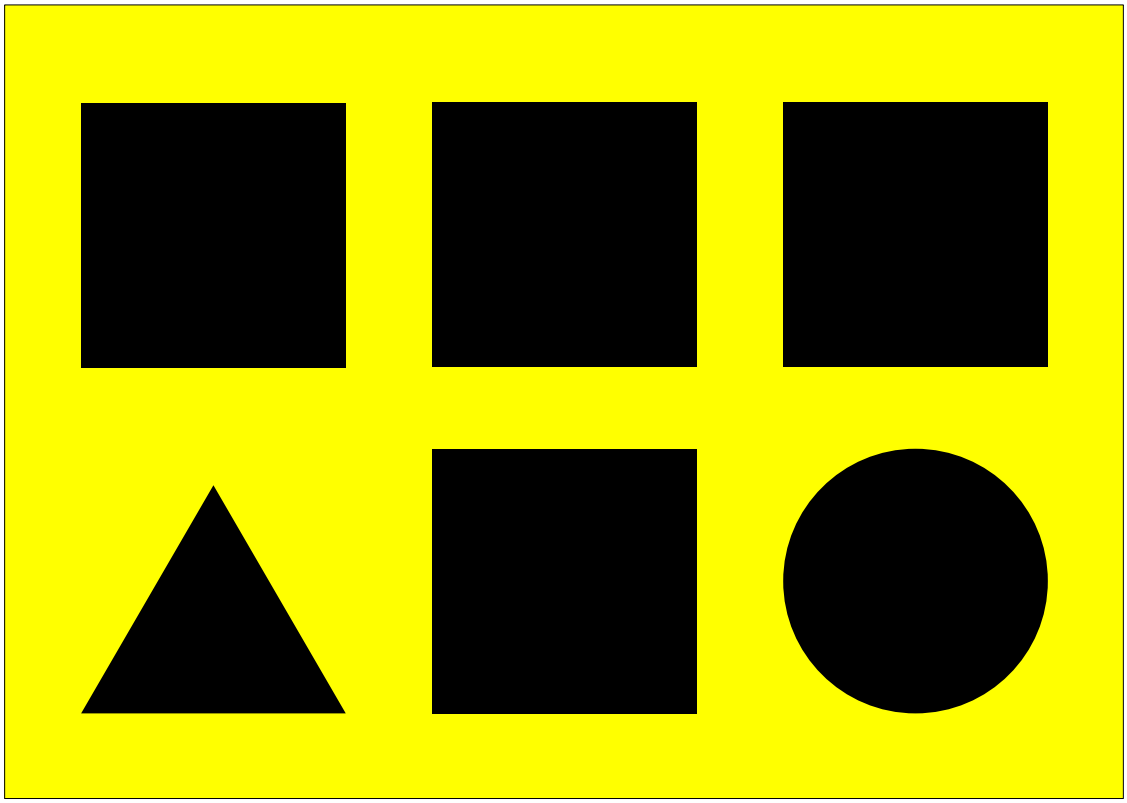

Lesson2【Shape Card】(4)

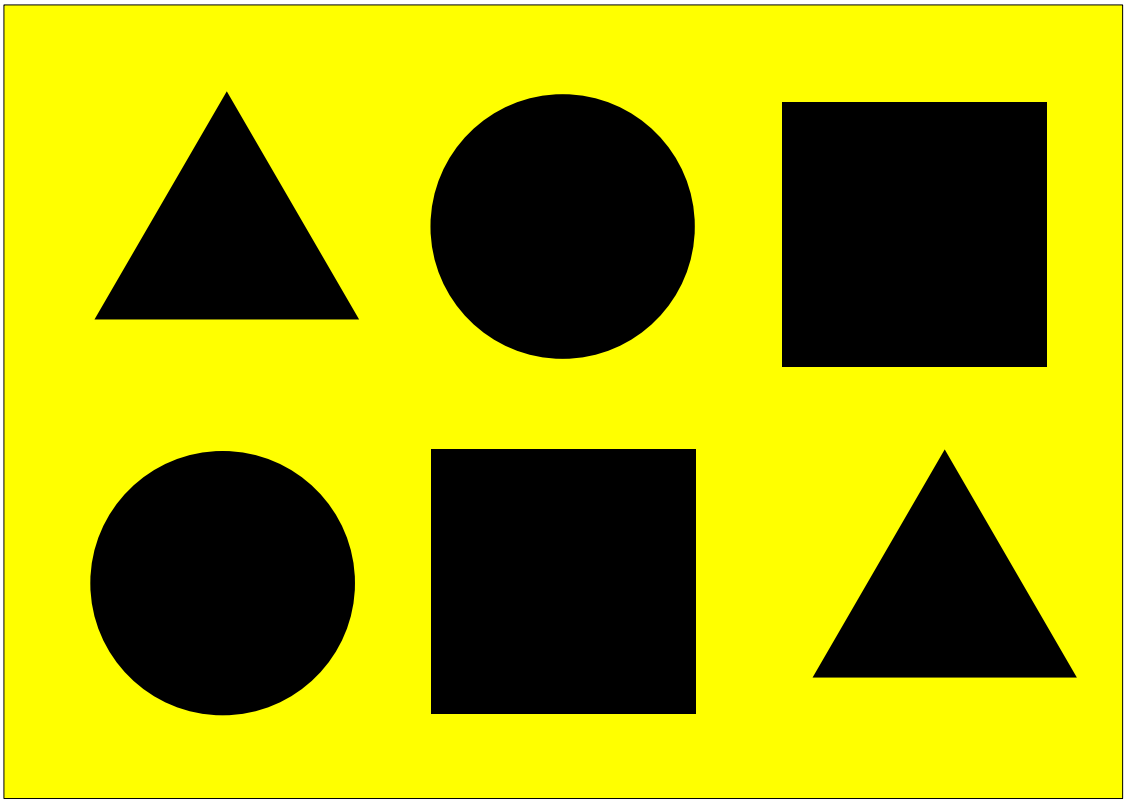

Lesson2【Shape Card】(5)

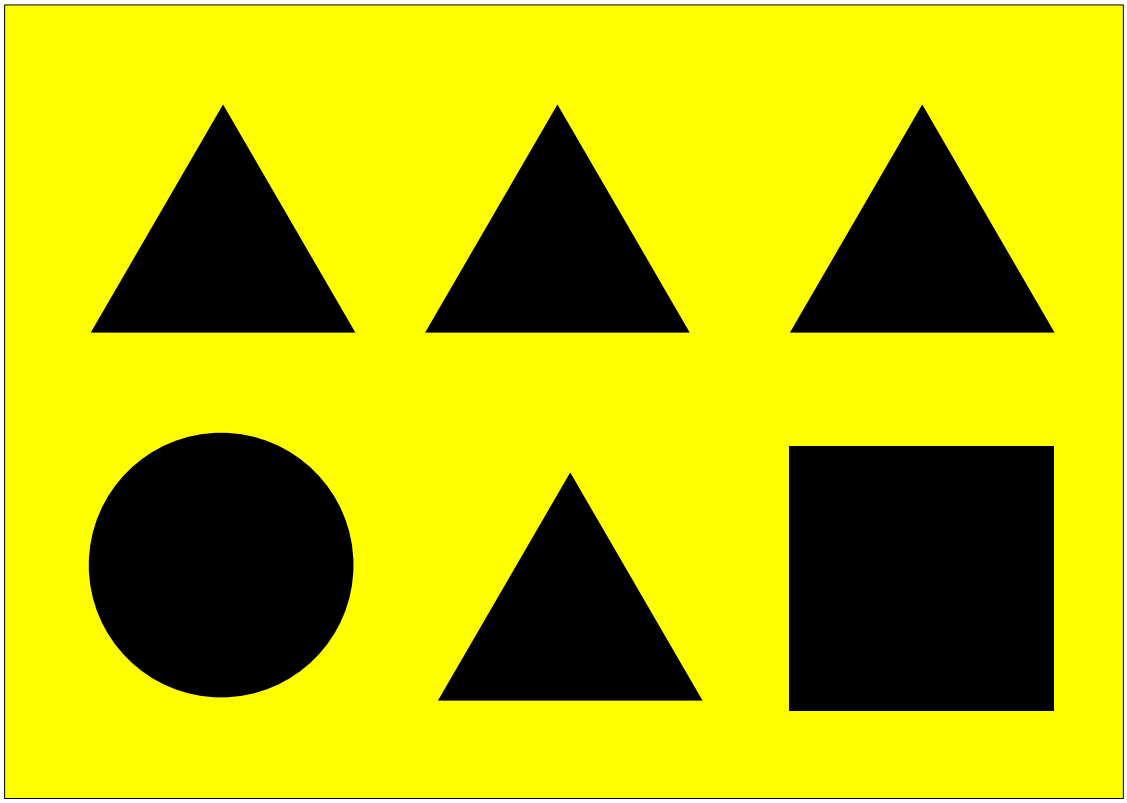

Lesson2【Shape Card】(6)

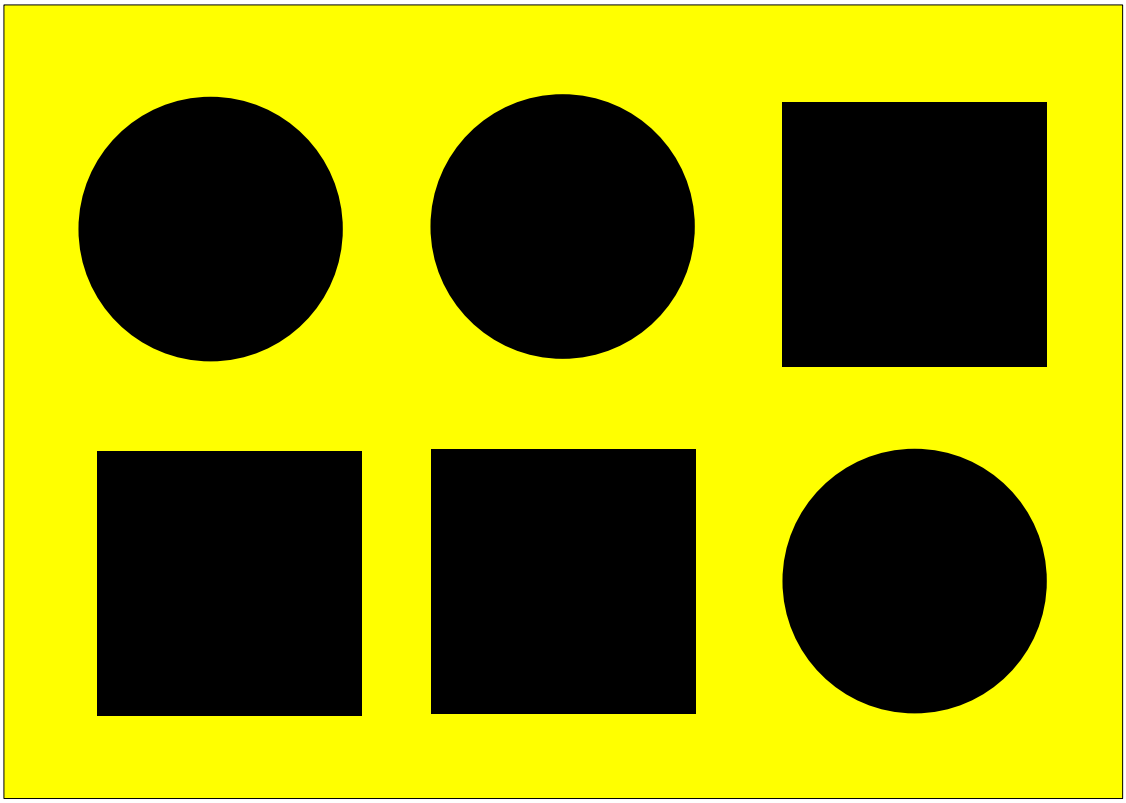

Today’s Key Phrases : Lesson2

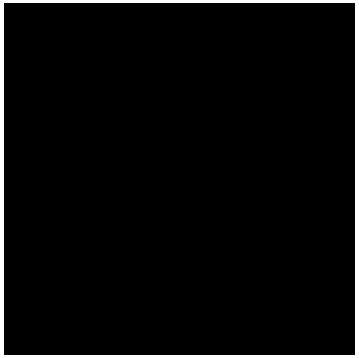

How many squares?

___ squares.

Today’s Key Phrases : Lesson2

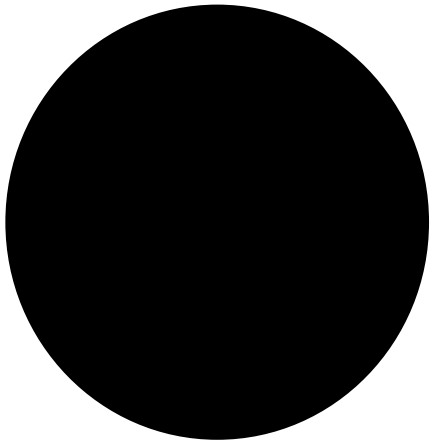

How many circles?

___ circles.

Today’s Key Phrases : Lesson2

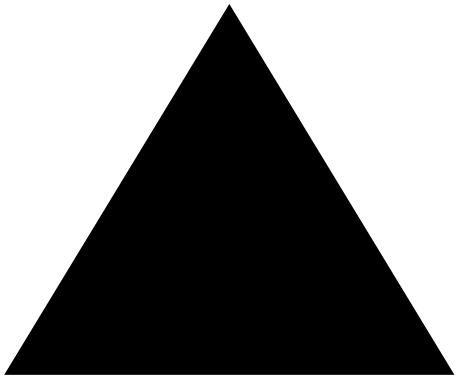

How many triangles?

___ triangles.

How many squares?

色の役と　色の役にわかれよう。

①

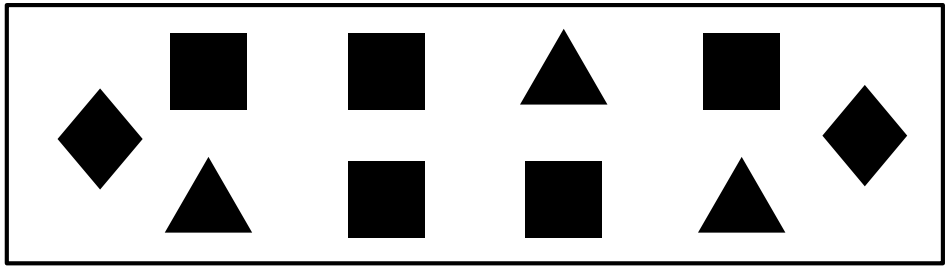

How many squares?

_____ squares.

■の数を英語で答えて
数字で書こう。

②

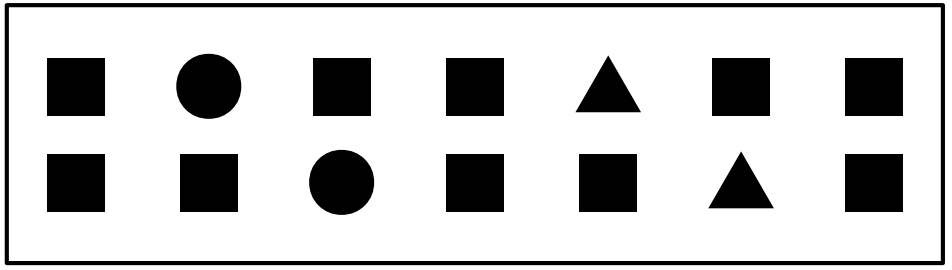

How many squares?

_____ squares.

■の数を英語で答えて
数字で書こう。

③

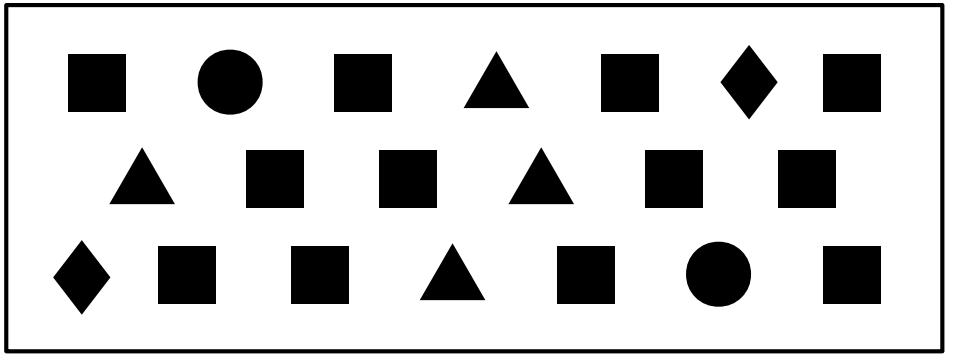

How many squares?

_____ squares.

■の数を英語で答えて
数字で書こう。

④

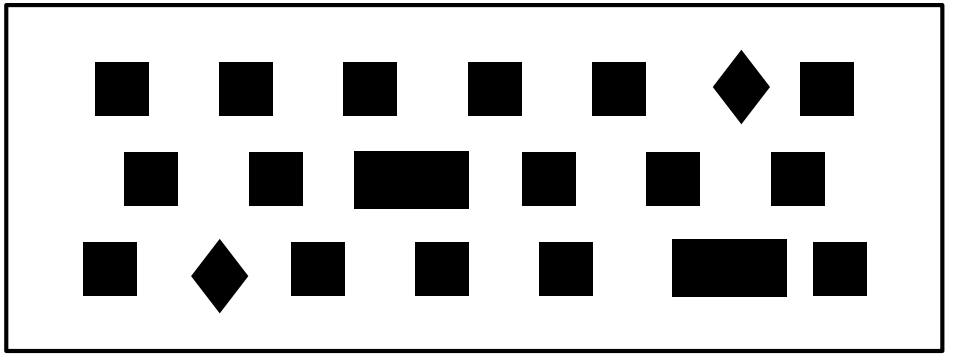

How many squares?

_____ squares.

■の数を英語で答えて
数字で書こう。

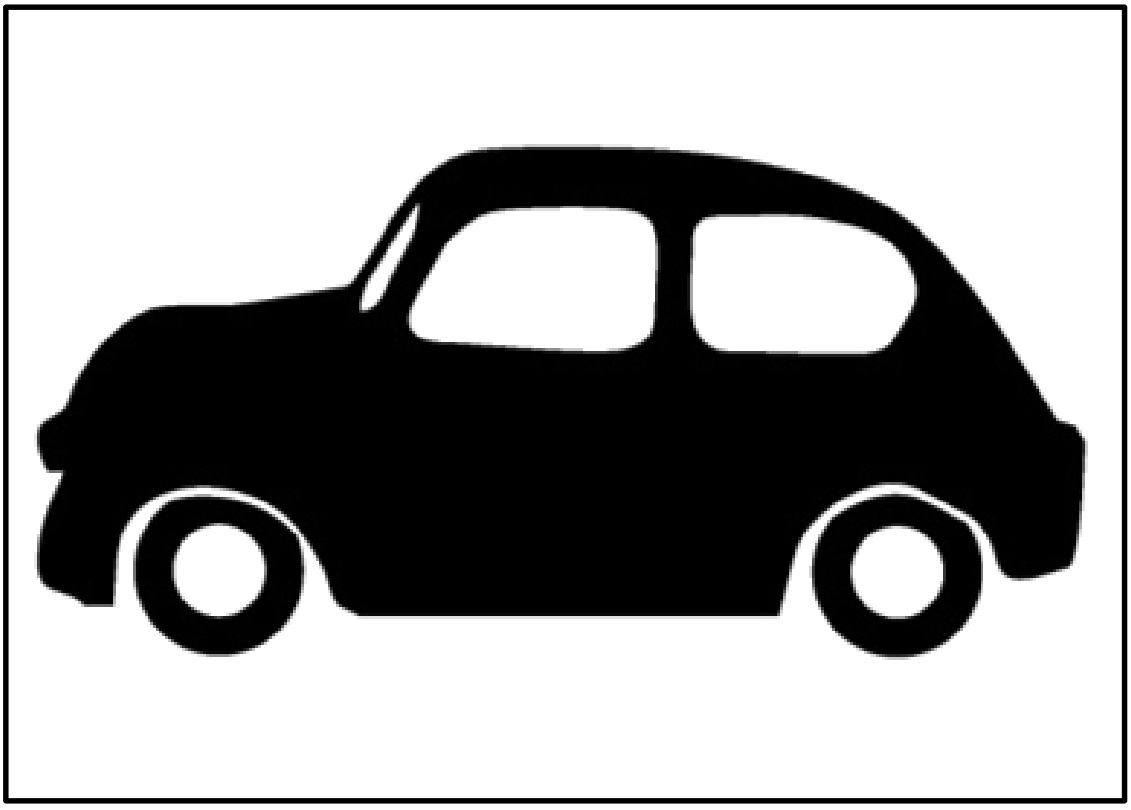

何さいに
なったら…？

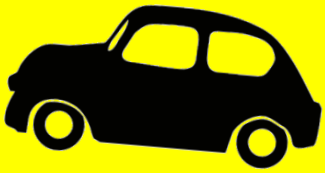

切りとり

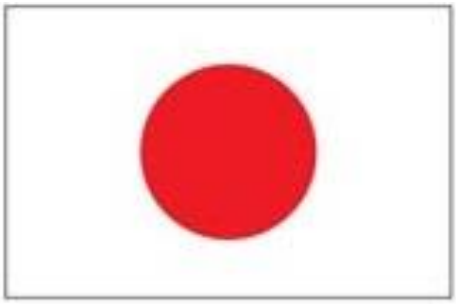

18

谷折り

切りとり

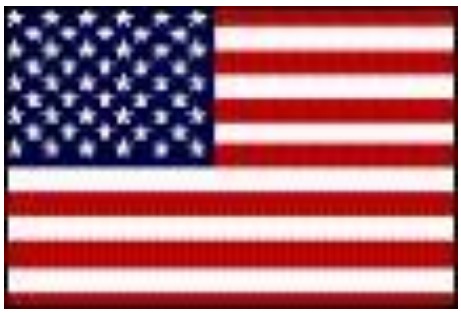

16

切りとり

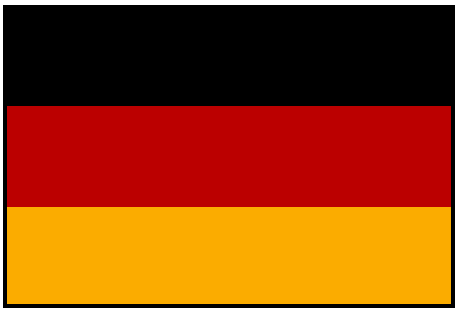

17

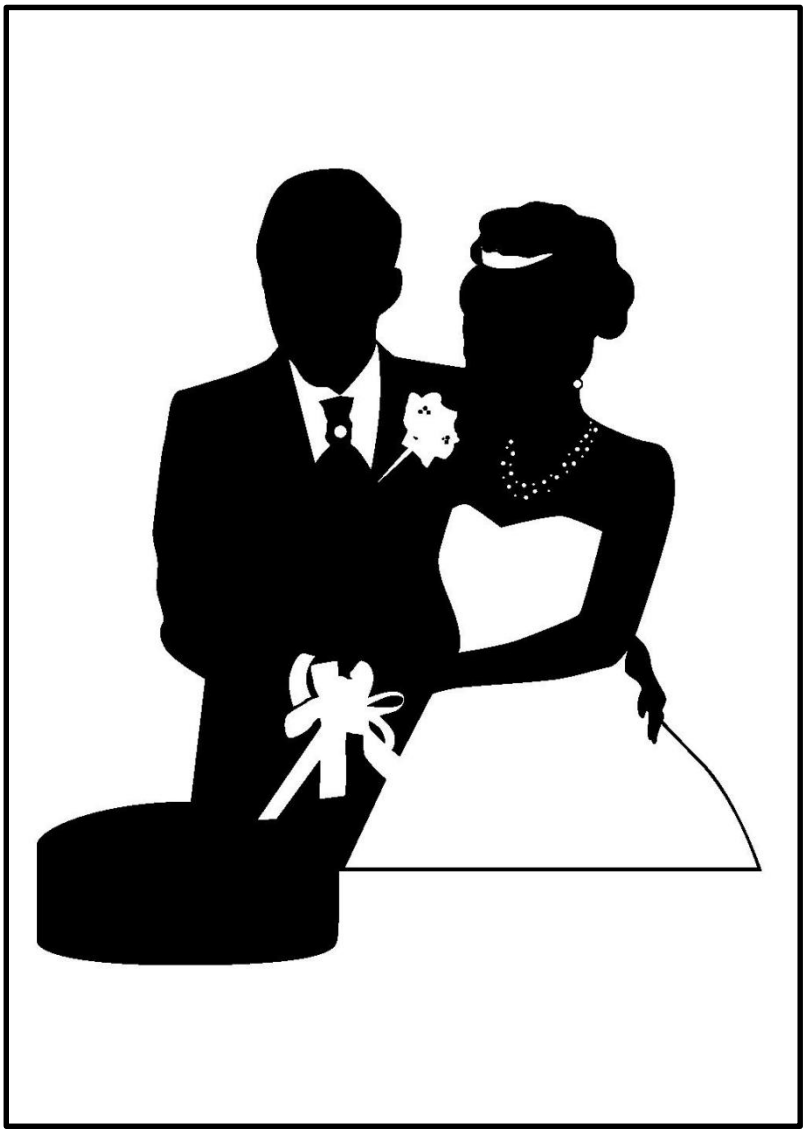

何さいに
なったら…？

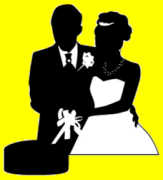

切りとり

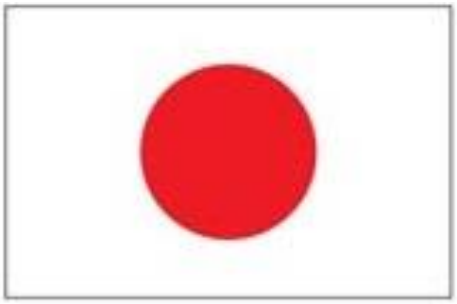

boy	girl
18	16

谷折り

切りとり

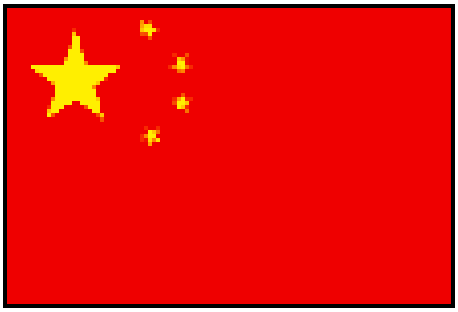

boy	girl
22	20

切りとり

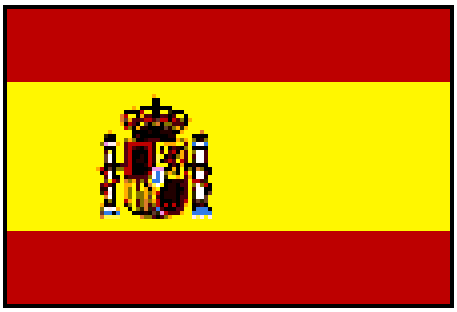

16